ДЕЛИМ ПОРОВНУ

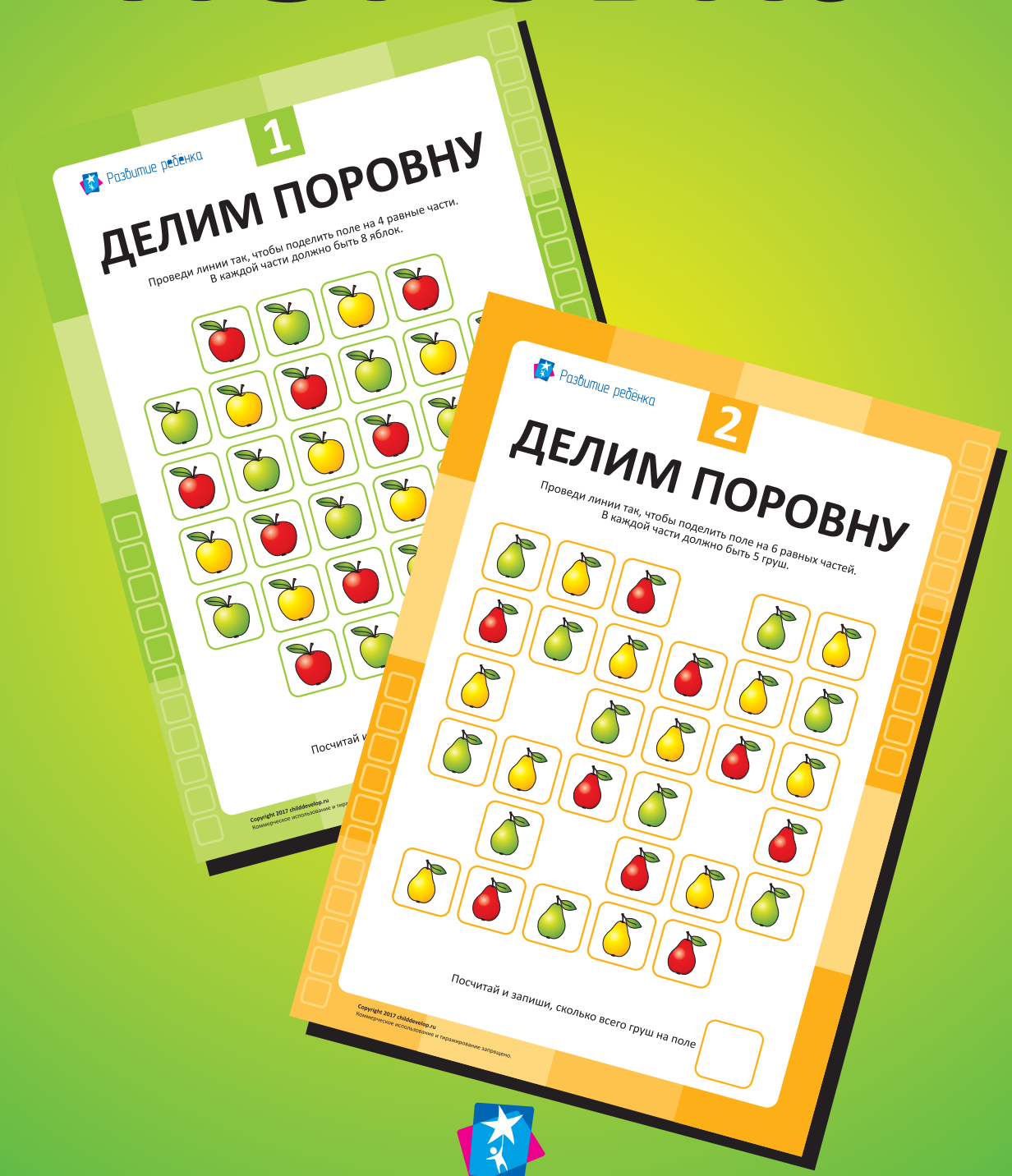

Развитие ребёнка

Copyright 2017 childdevelop.ru
Коммерческое использование и тиражирование запрещено.

Развитие ребёнка

1

ДЕЛИМ ПОРОВНУ

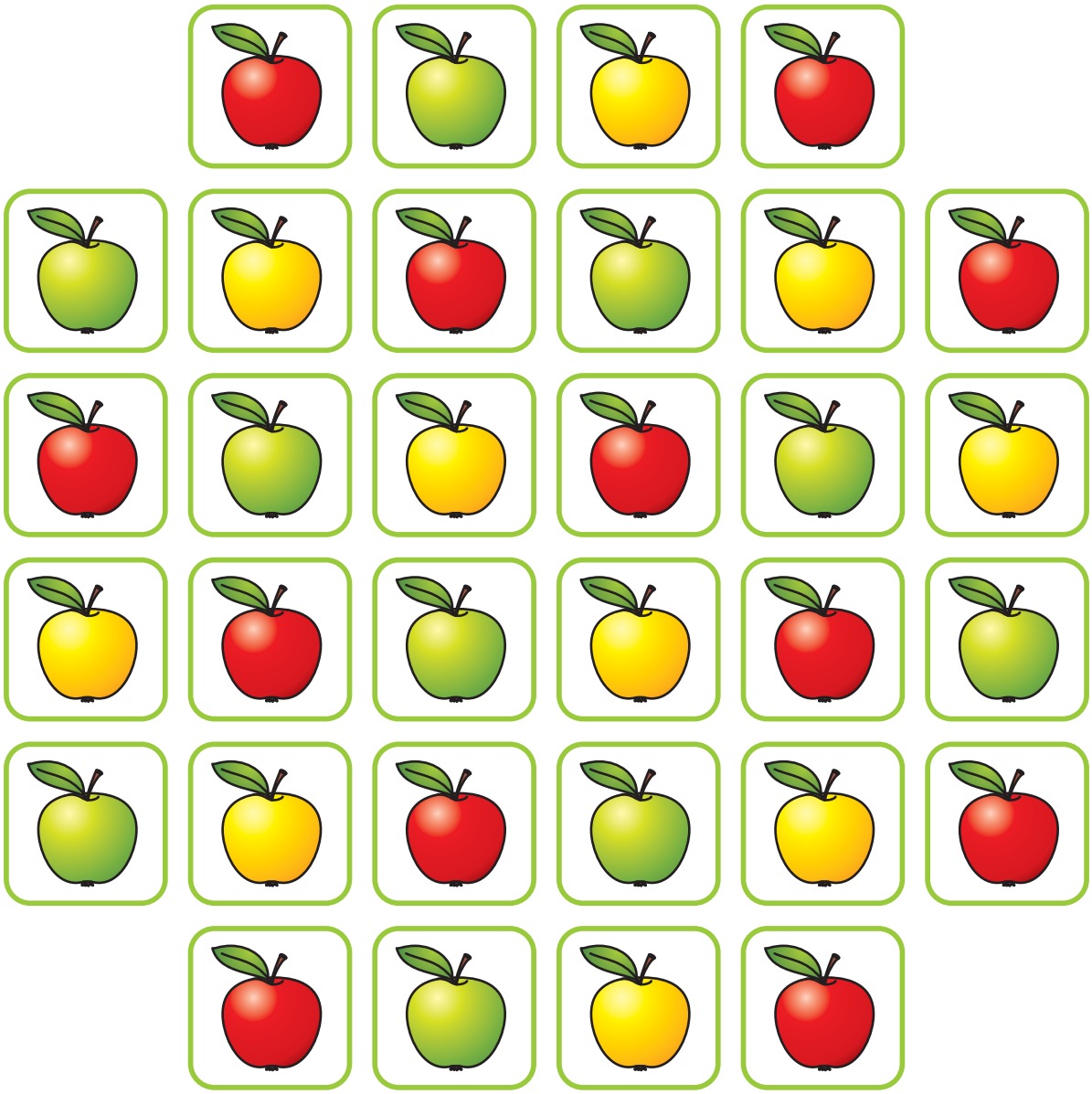

Проведи линии так, чтобы поделить поле на 4 равные части.
В каждой части должно быть 8 яблок.

Посчитай и запиши, сколько всего яблок на поле

Copyright 2017 childdevelop.ru
Коммерческое использование и тиражирование запрещено.

Развитие ребёнка

2

ДЕЛИМ ПОРОВНУ

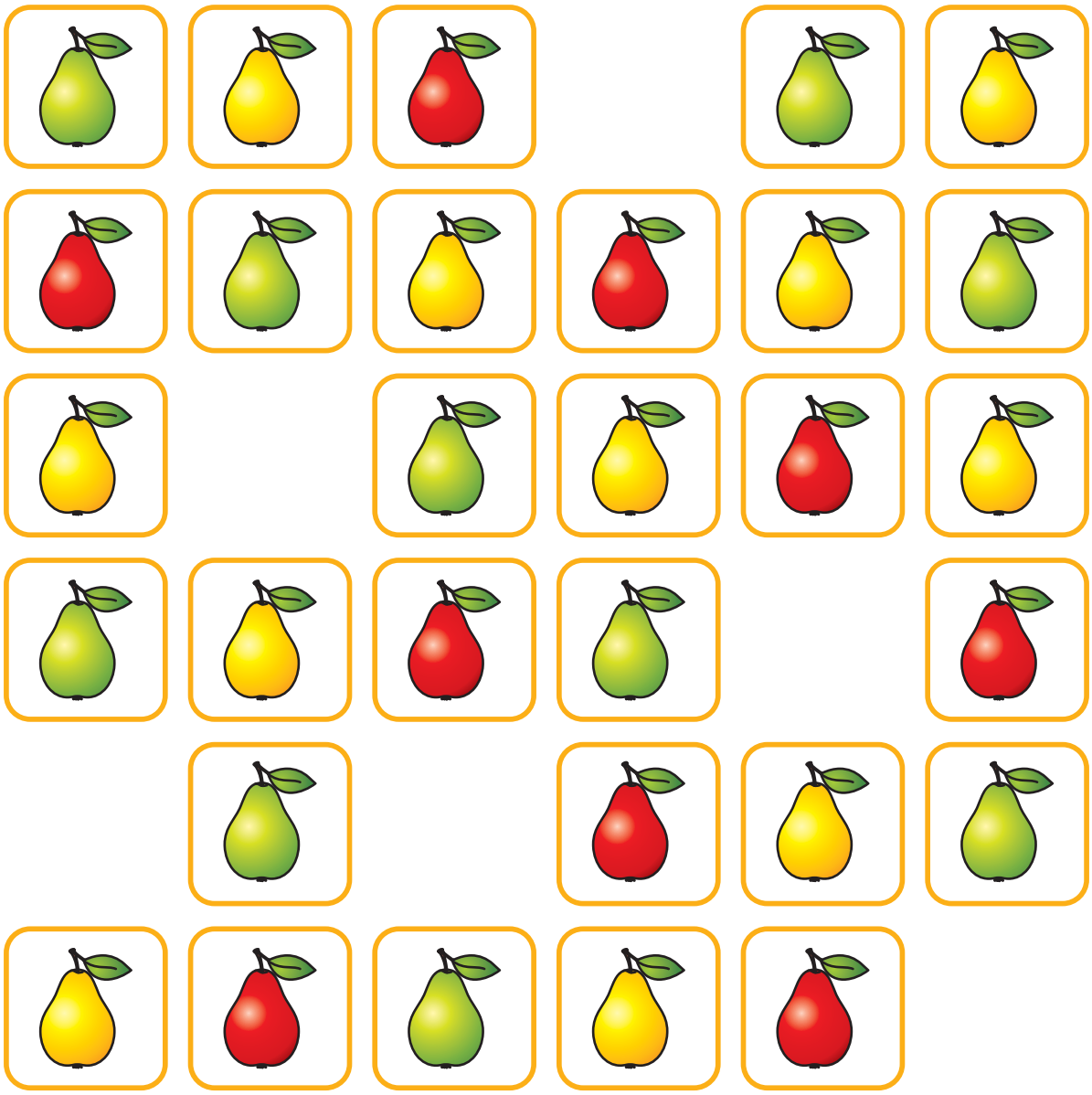

Проведи линии так, чтобы поделить поле на 6 равных частей.
В каждой части должно быть 5 груш.

Посчитай и запиши, сколько всего груш на поле

Copyright 2017 childdevelop.ru
Коммерческое использование и тиражирование запрещено.

Развитие ребёнка

3

ДЕЛИМ ПОРОВНУ

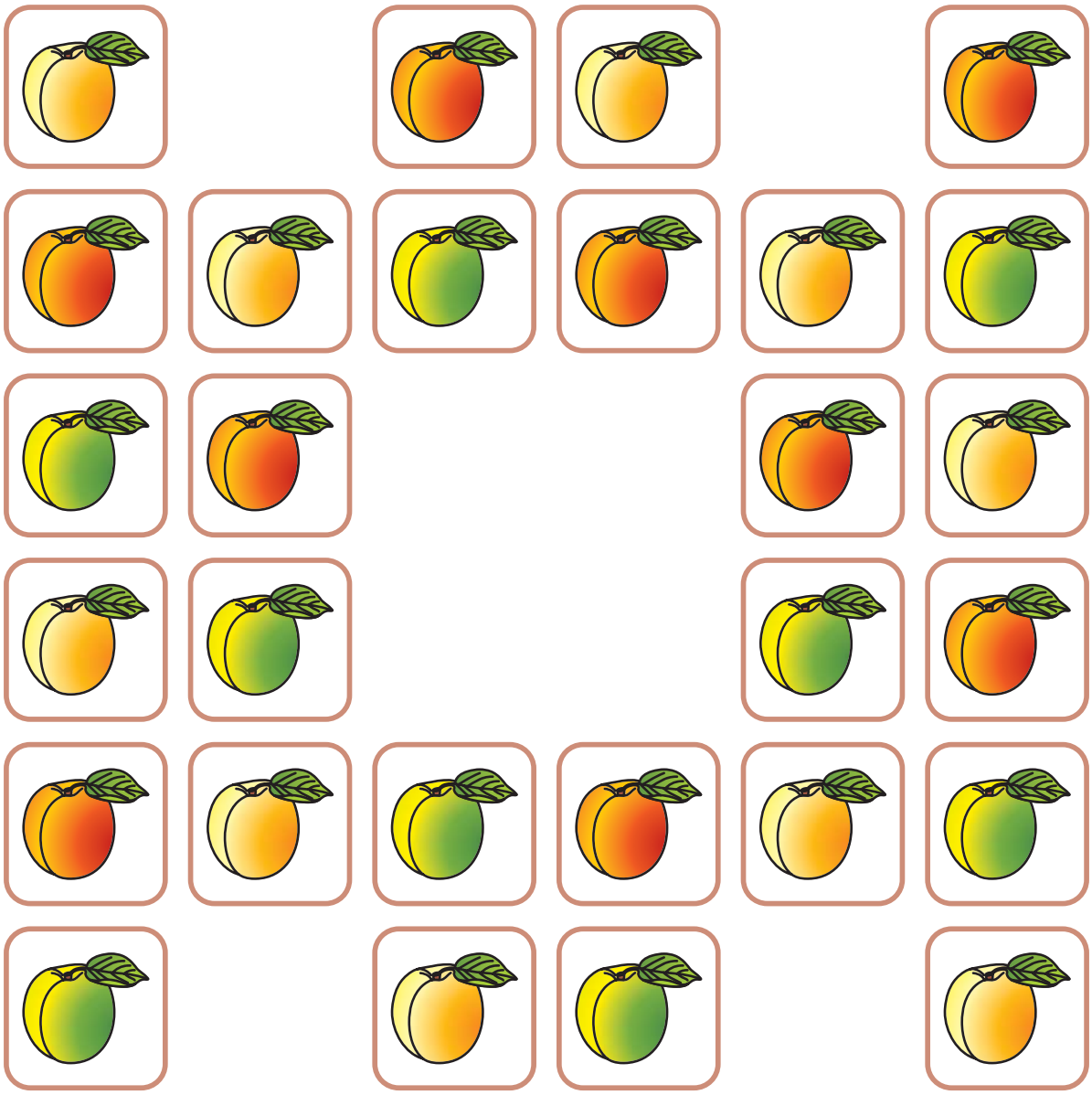

Проведи линии так, чтобы поделить поле на 4 равные части.
В каждой части должно быть 7 абрикосов.

Посчитай и запиши, сколько всего абрикосов на поле

Copyright 2017 childdevelop.ru
Коммерческое использование и тиражирование запрещено.

Развитие ребёнка

4

ДЕЛИМ ПОРОВНУ

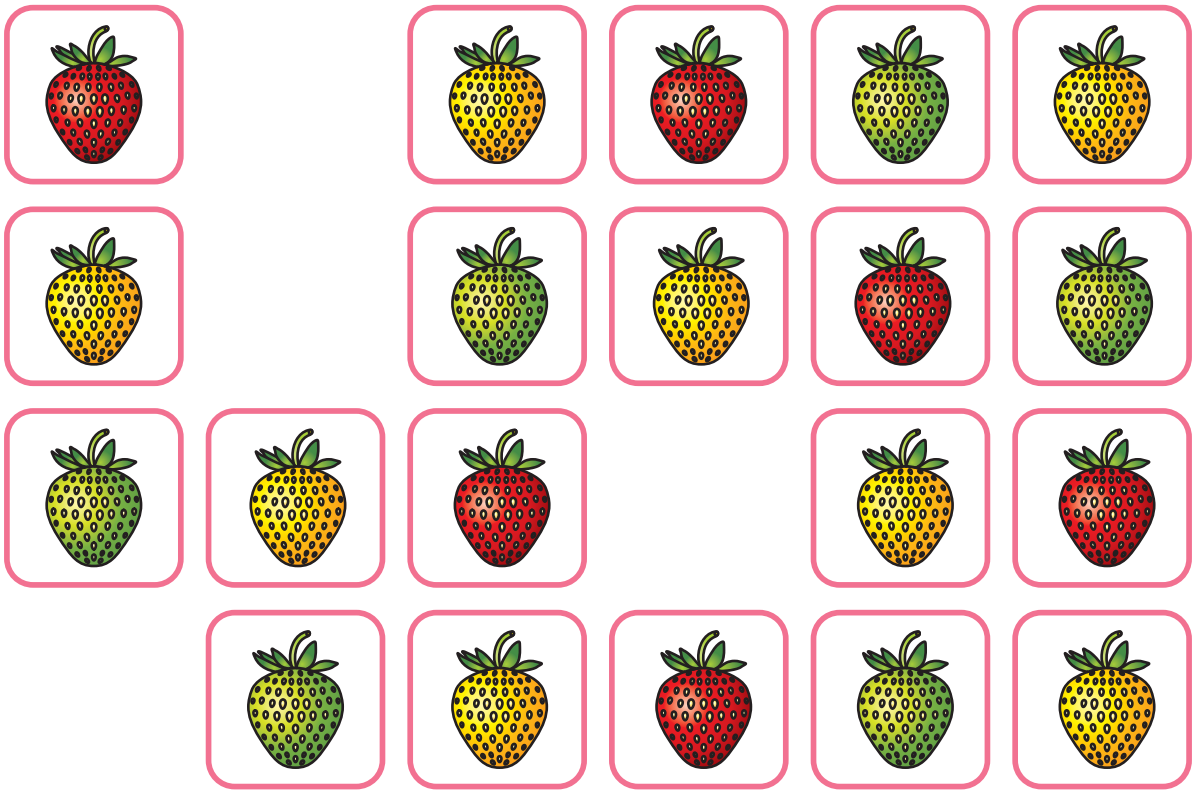

Проведи линии так, чтобы поделить поле на 4 равные части.
В каждой части должно быть 5 ягод клубники.

Посчитай и запиши, сколько всего ягод клубники на поле

Copyright 2017 childdevelop.ru
Коммерческое использование и тиражирование запрещено.

Развитие ребёнка

5

ДЕЛИМ ПОРОВНУ

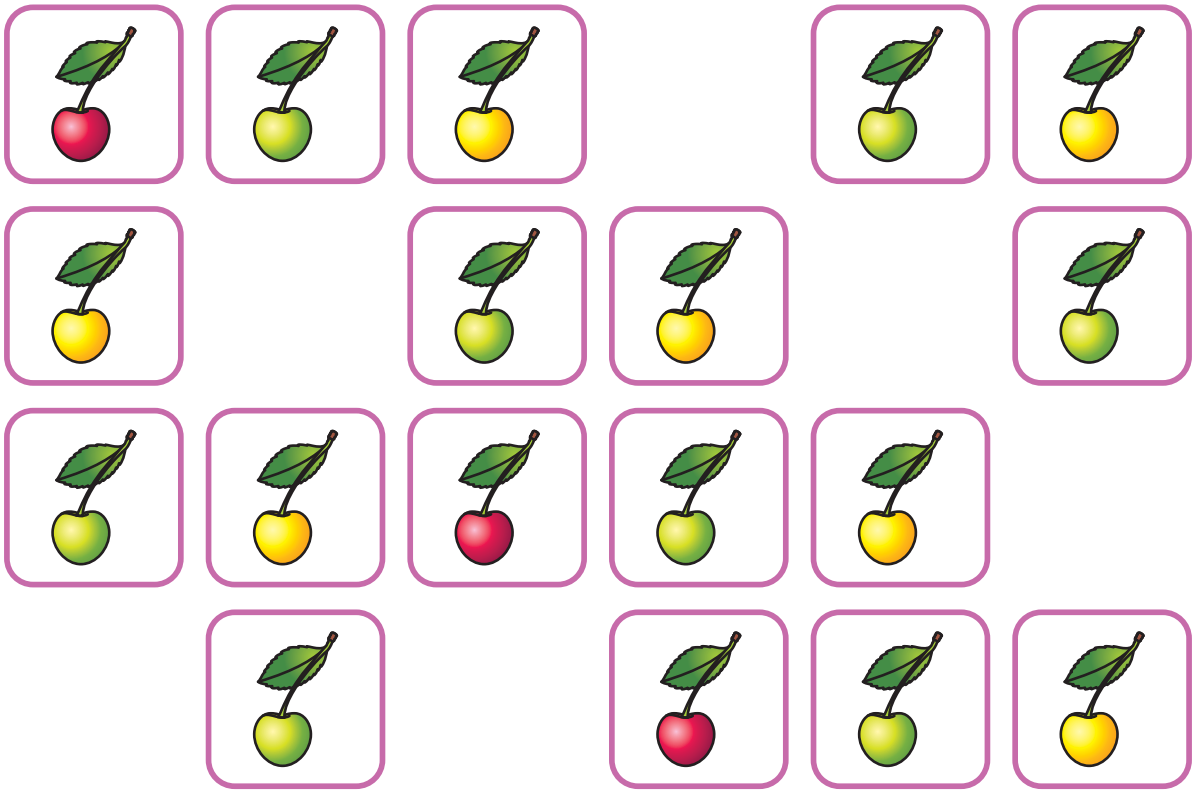

Проведи линии так, чтобы поделить поле на 6 равных частей.
В каждой части должно быть 3 вишни.

Посчитай и запиши, сколько всего вишен на поле

Copyright 2017 childdevelop.ru
Коммерческое использование и тиражирование запрещено.

Развитие ребёнка

6

ДЕЛИМ ПОРОВНУ

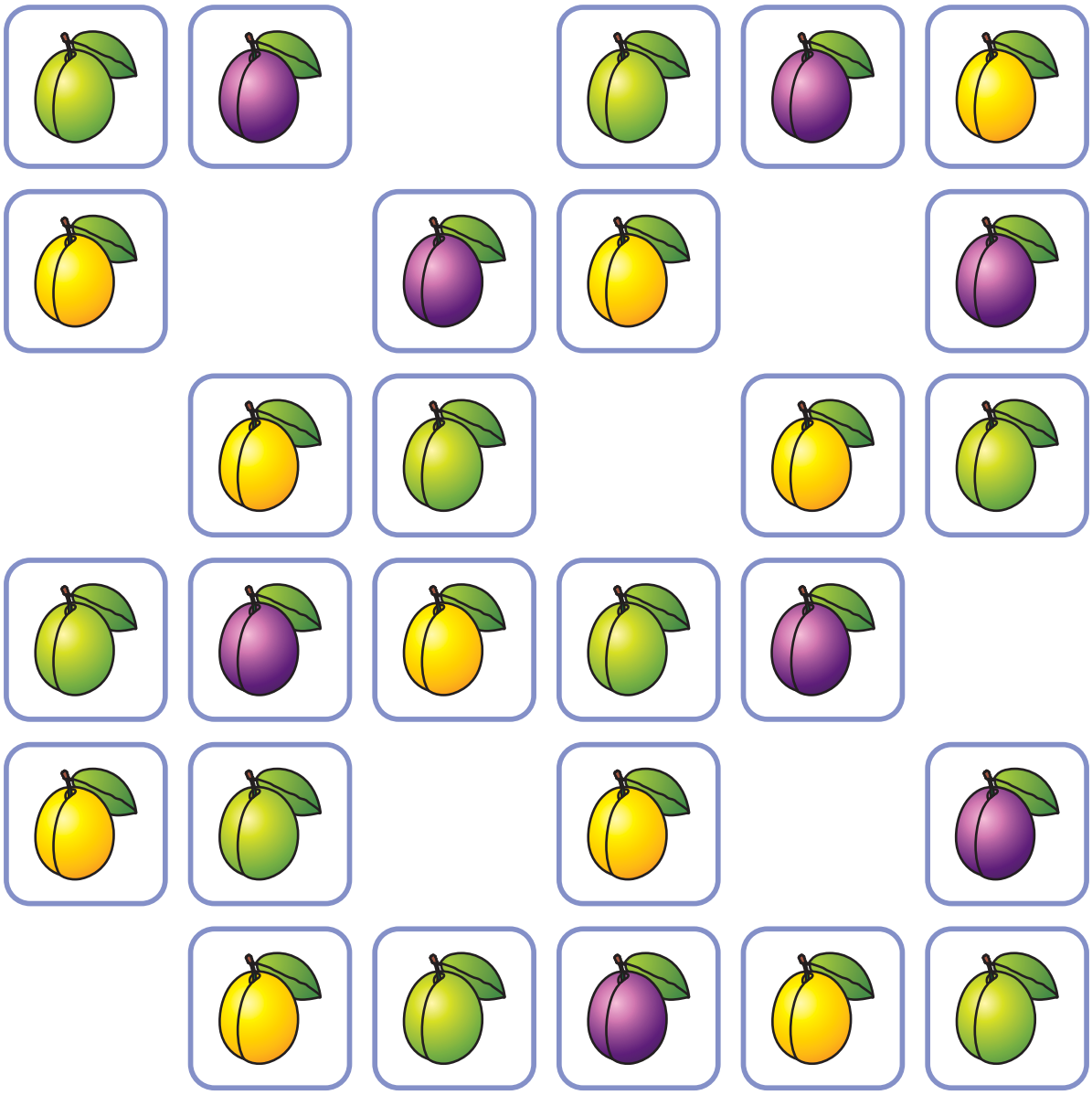

Проведи линии так, чтобы поделить поле на 3 равные части.
В каждой части должно быть 9 слив.

Посчитай и запиши, сколько всего слив на поле

Copyright 2017 childdevelop.ru
Коммерческое использование и тиражирование запрещено.

Развитие ребёнка

7

ДЕЛИМ ПОРОВНУ

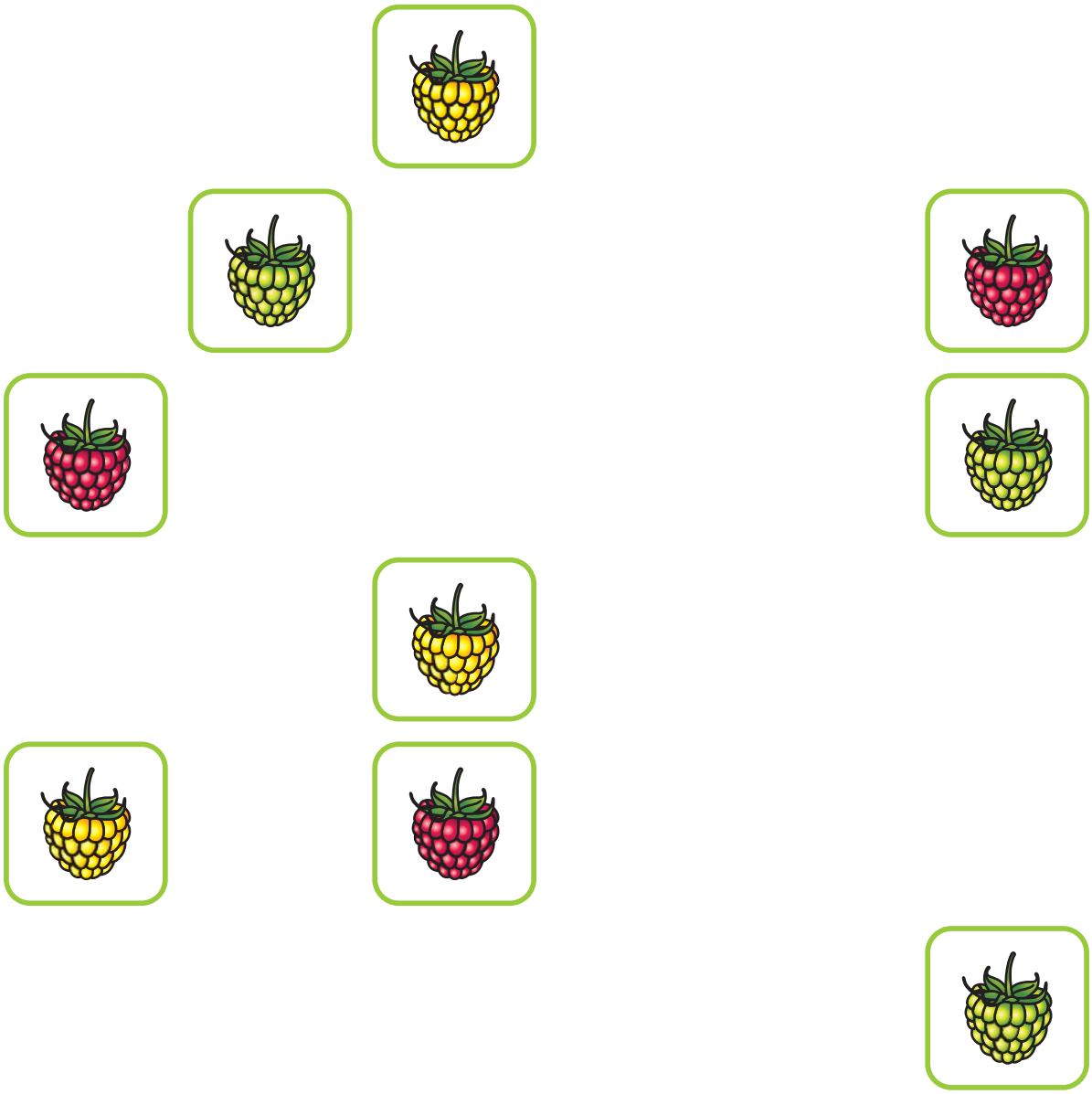

Проведи линии так, чтобы поделить поле на 9 равных частей.
В каждой части должна быть 1 ягода малины.

Посчитай и запиши, сколько всего ягод малины на поле

Copyright 2017 childdevelop.ru
Коммерческое использование и тиражирование запрещено.

Развитие ребёнка

8

ДЕЛИМ ПОРОВНУ

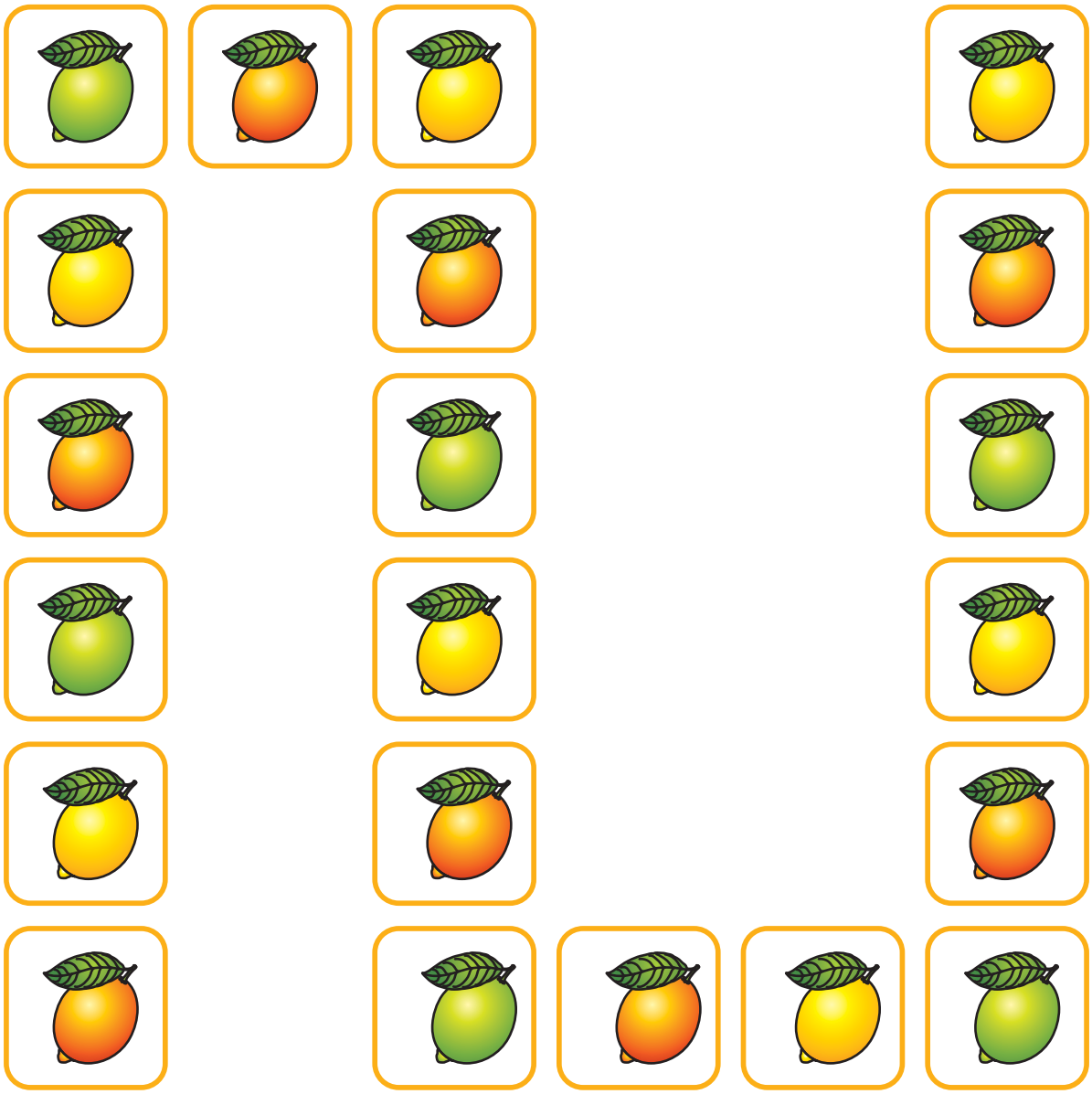

Проведи линии так, чтобы поделить поле на 3 равные части.
В каждой части должно быть 7 лимонов.

Посчитай и запиши, сколько всего лимонов на поле

Copyright 2017 childdevelop.ru
Коммерческое использование и тиражирование запрещено.